「なぜハムスターの毛色は茶色と黒色が３：１で現れるの？」

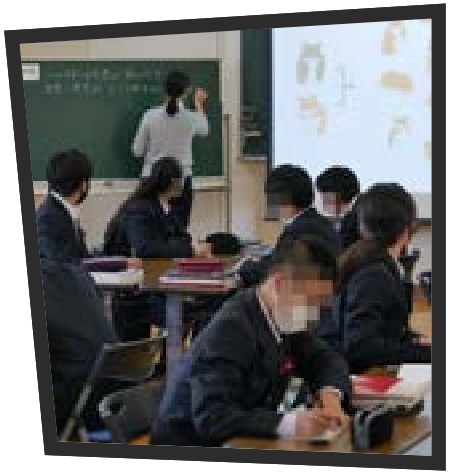

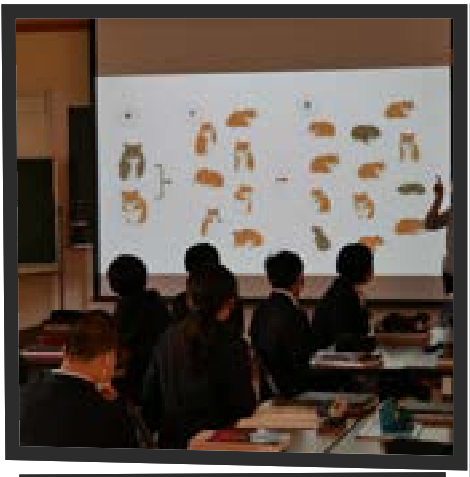

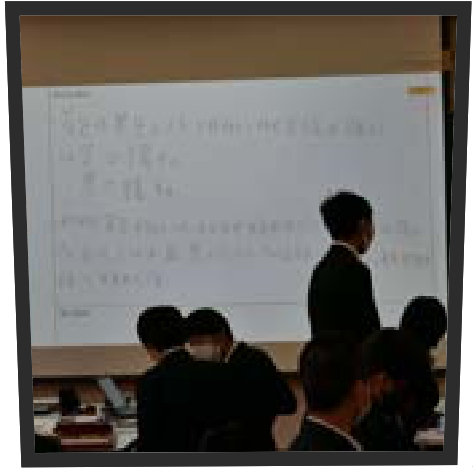

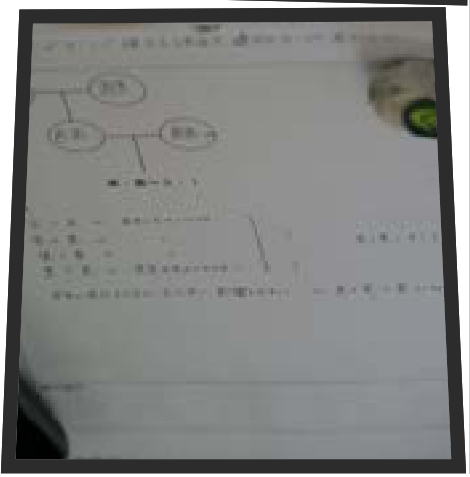

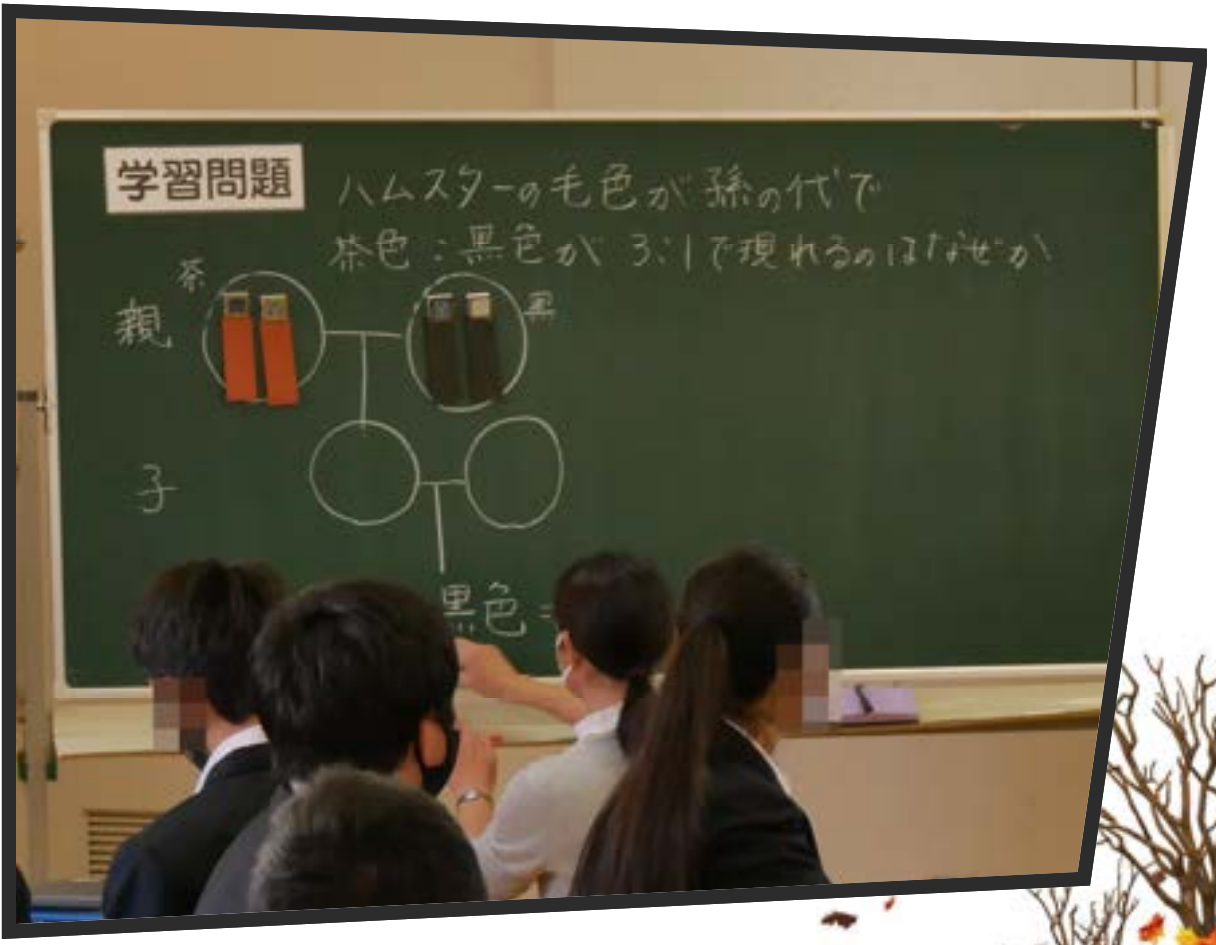

安曇野市立豊科南中学校3 年「遺伝の規則性と遺伝子」

“アナログ” ホワイトボード＋“デジタル” クロームブック

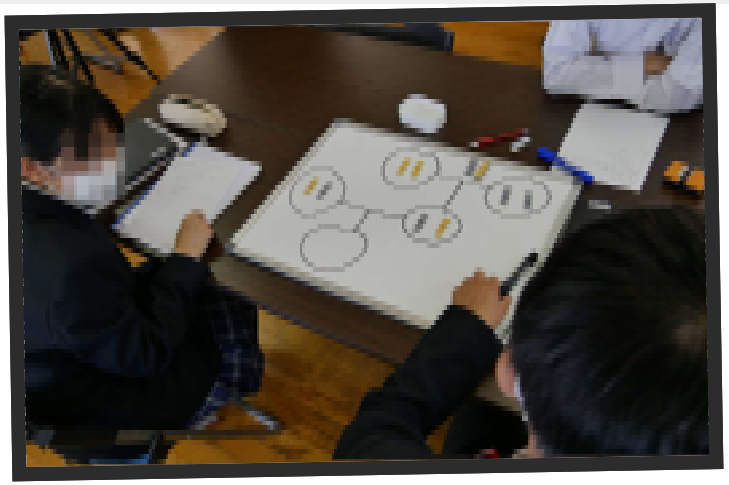

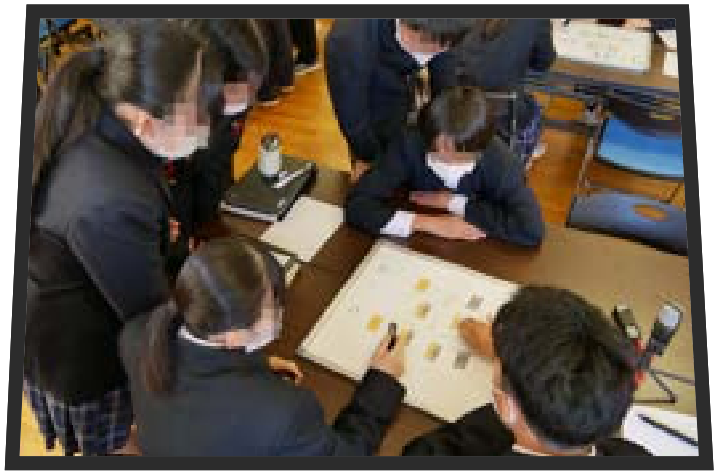

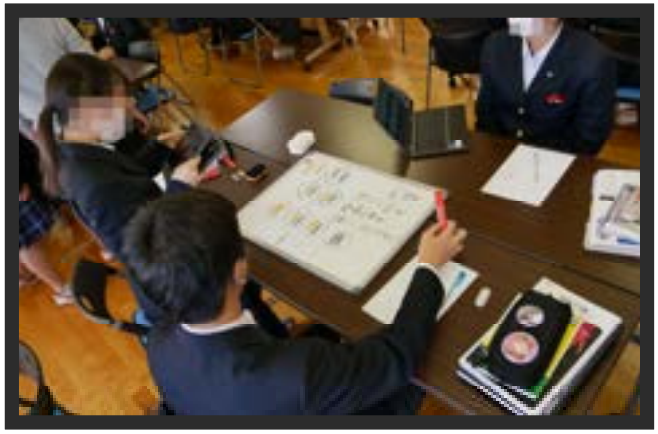

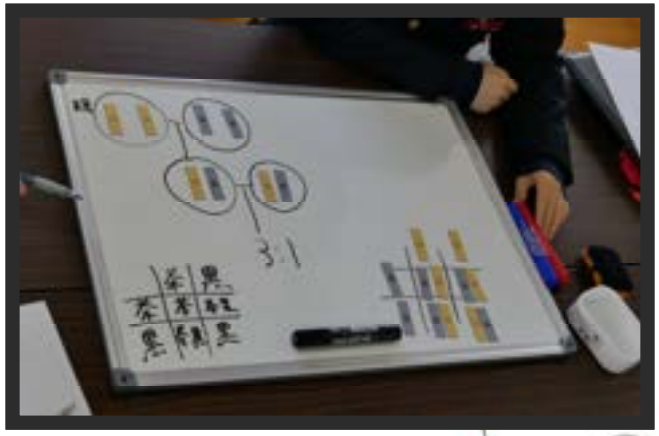

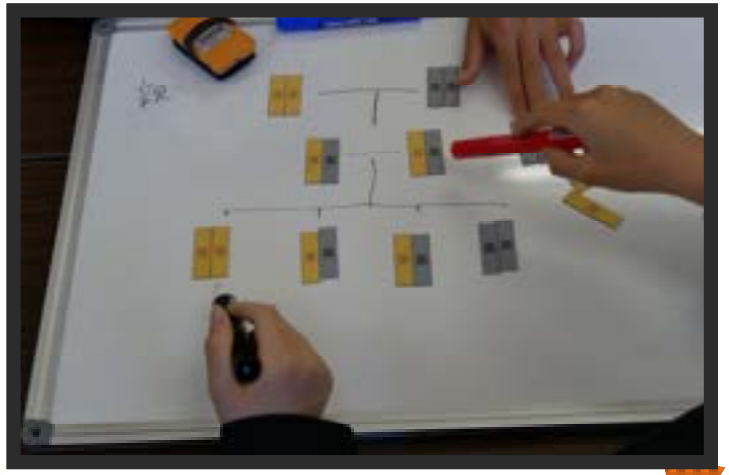

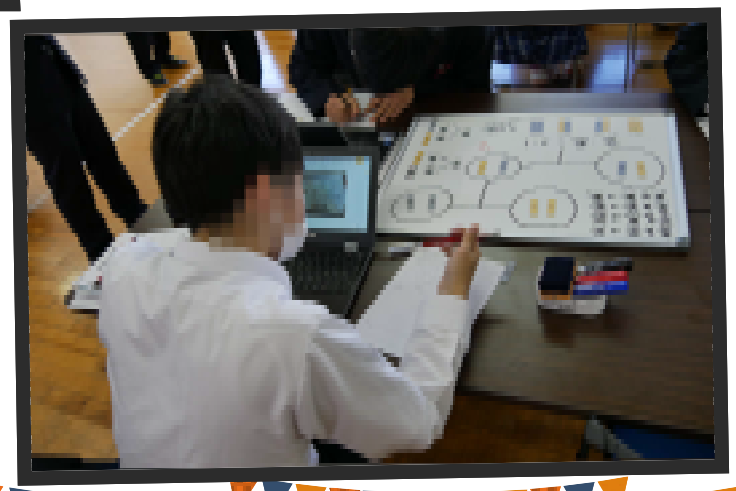

コロナ禍での安曇野大会

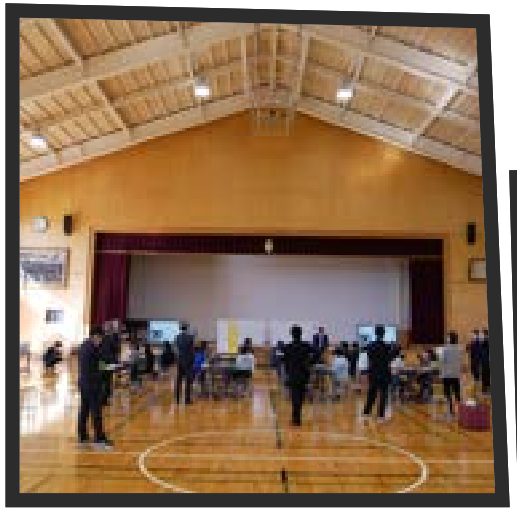

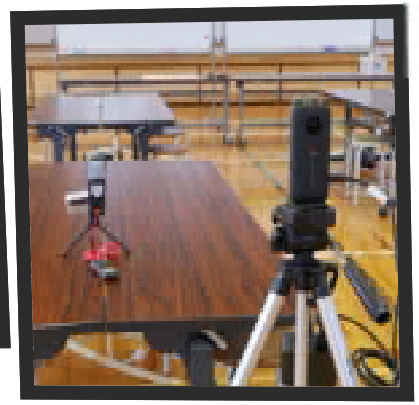

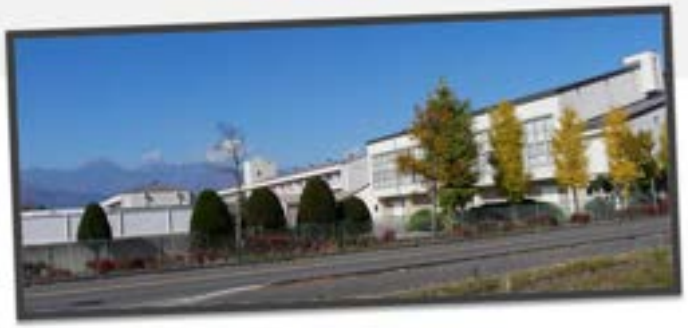

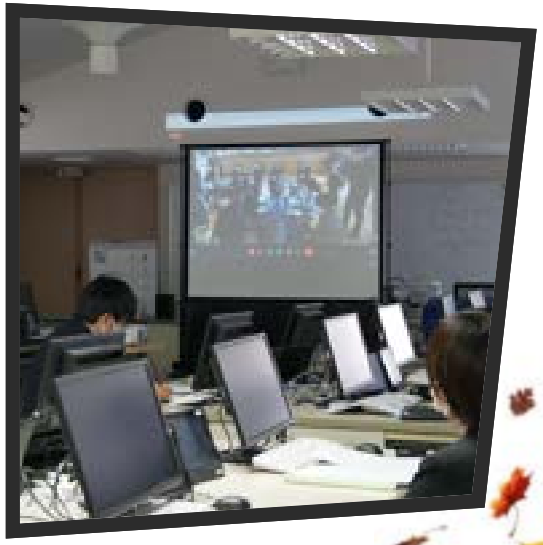

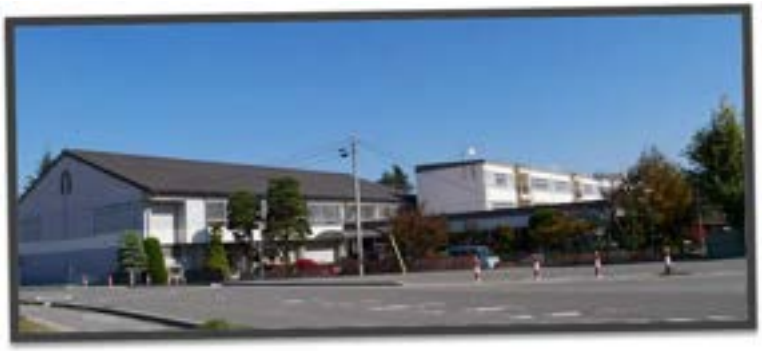